Zu schwer?

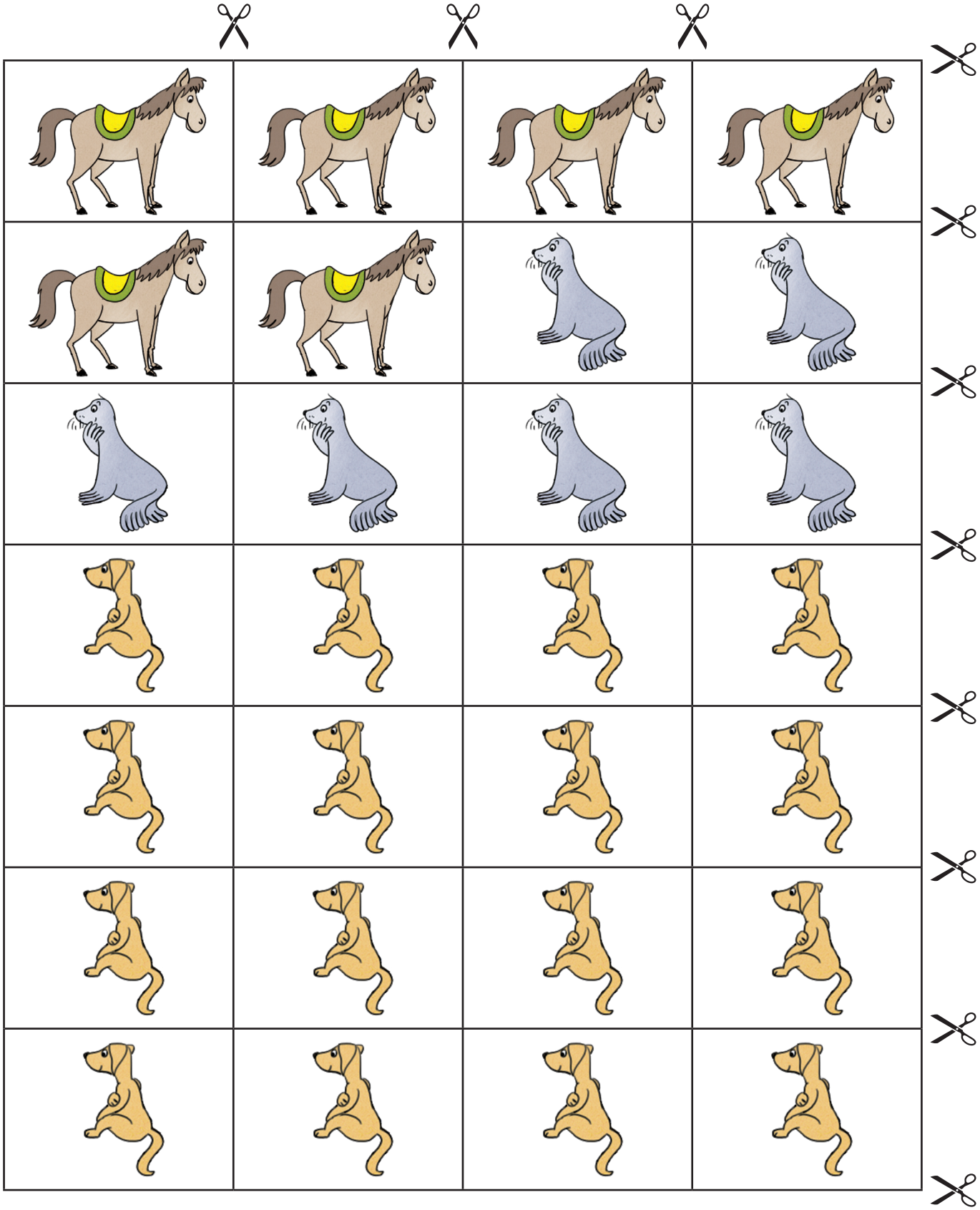

Ein Pony ist genauso schwer wie ein Hund und ein Seehund. Zwei Ponys und ein Seehund sind genauso schwer wie acht Hunde. Wie viele Hunde sind gleich schwer wie ein Pony?
Probiere es mit den Karten aus.

© Ernst Klett Verlag GmbH, Stuttgart 2015 | www.klett.de | Alle Rechte vorbehalten
Von dieser Druckvorlage ist die Vervielfältigung für den eigenen Unterrichtsgebrauch gestattet. Die Kopiergebühren sind abgegolten.

mathe live 9E N
ISBN: 978-3-12-720560-2